9 ✸ 10

1.

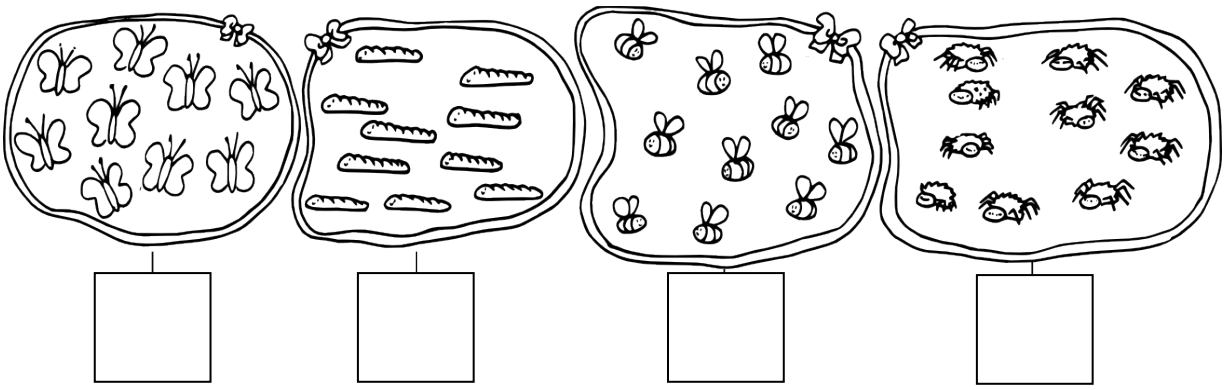

Wpisz w kwadrat liczbę, która wskazuje, ile jest elementów w pętli.

2.

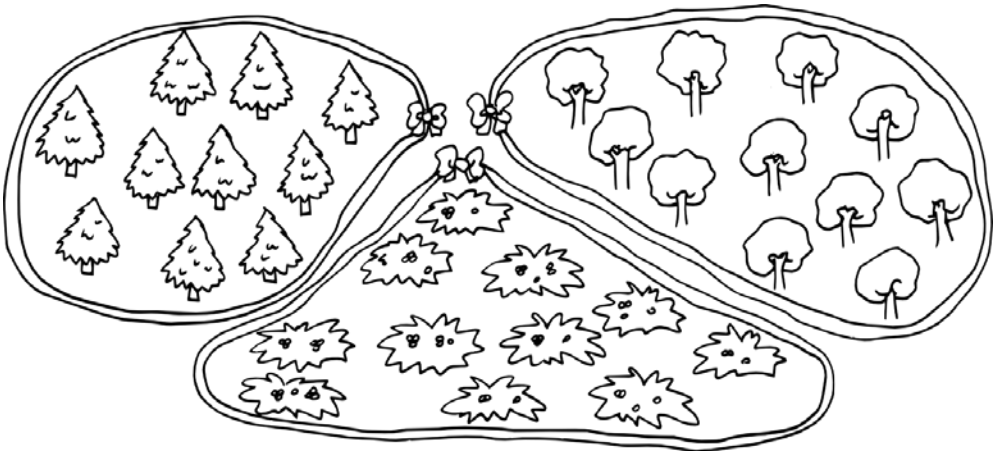

Skreśl tyle leśnych roślin, aby w każdej pętli zostało tylko dziewięć.

3.

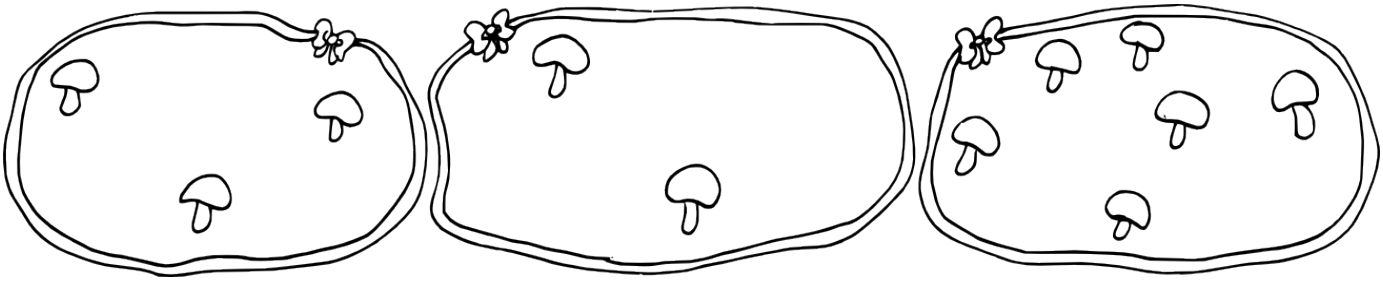

Dorysuj tyle grzybów, aby w każdej pętli było dziesięć.

4.

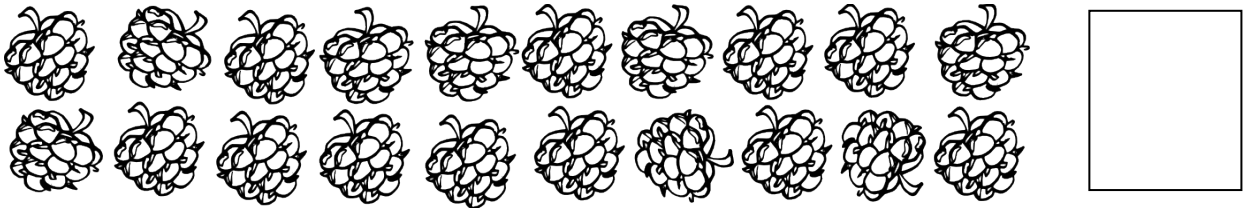

Połącz jeżyny w pary, a następnie wpisz liczbę par w ramkę.

Copyright©SuperKid.pl